# Տրամաբանական խնդիրներ նախադպրոցական տարիքի երեխաների համար

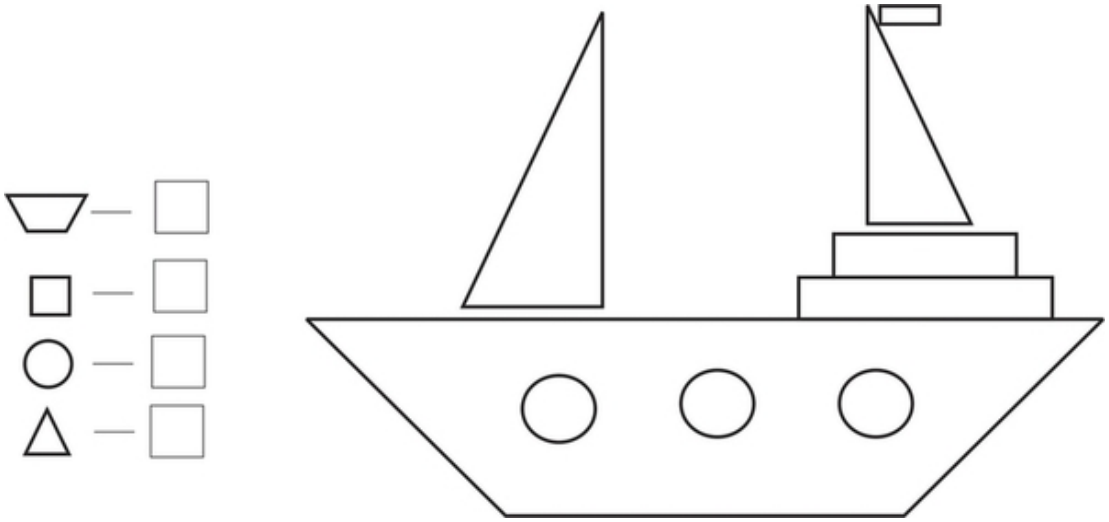

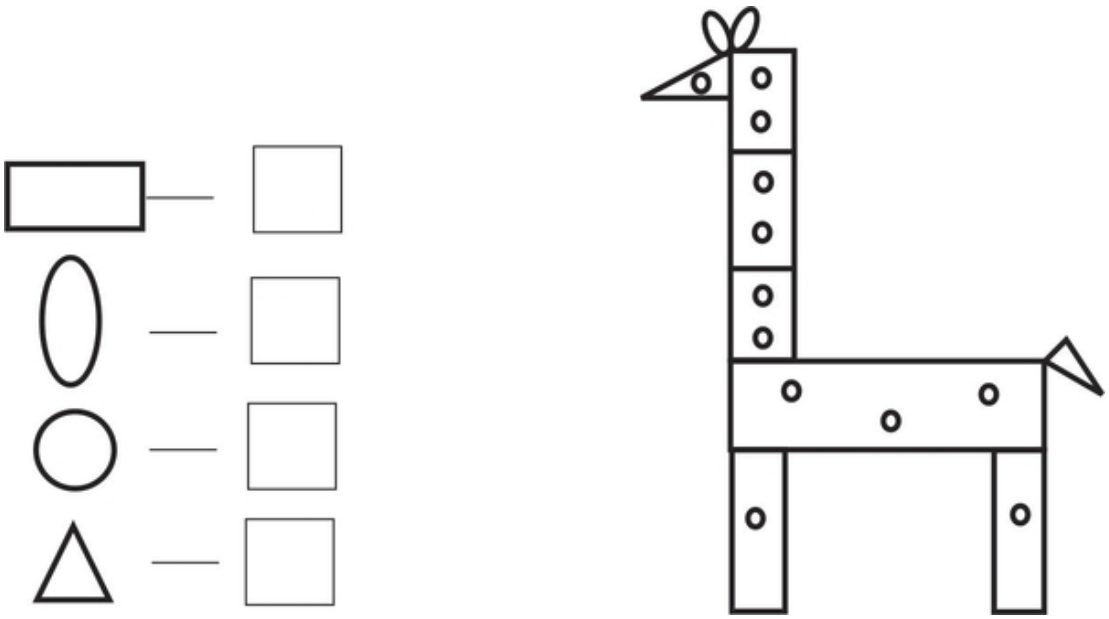

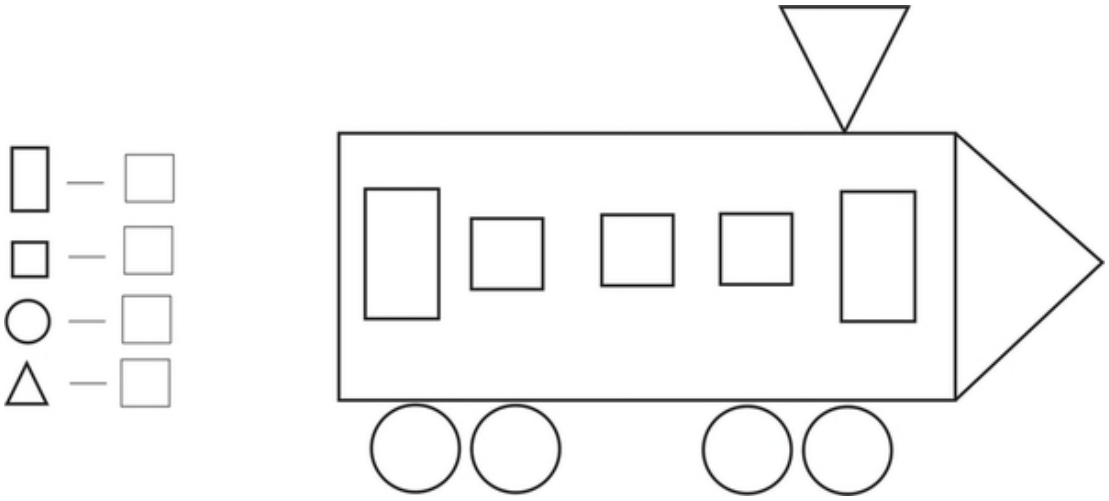

Հաշվիր և ձախակողմյան հատվածում լրացրու, թե նկարների մեջ ո՞ր երկրաչափական պատկերից քանի հատ է օգտագործված.

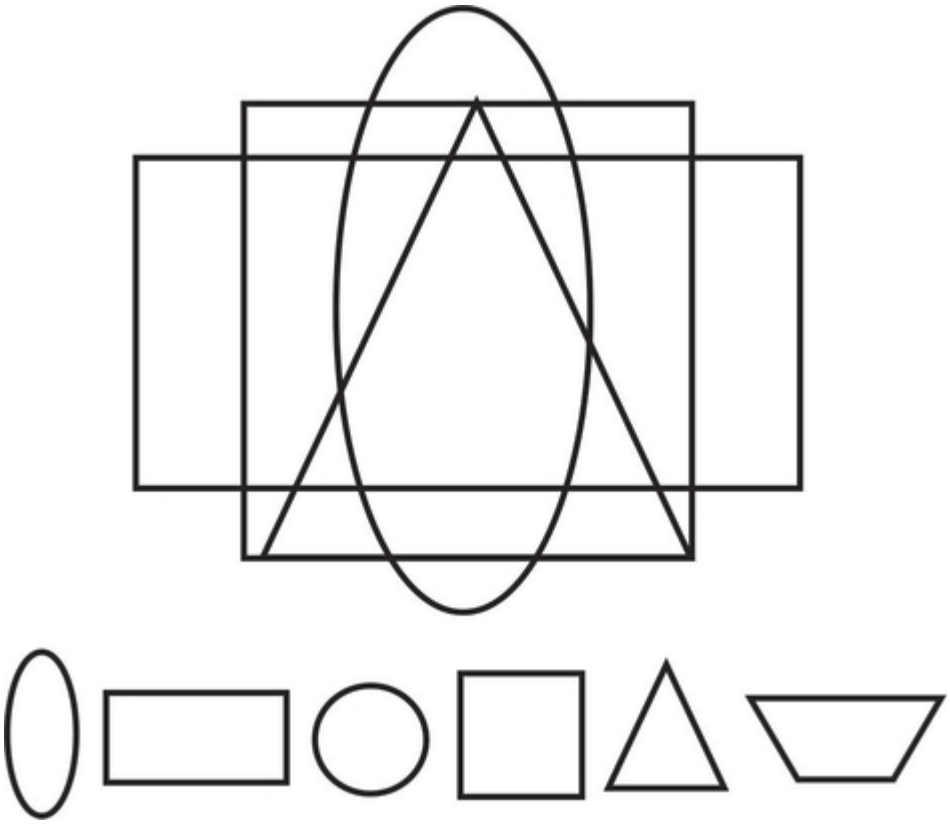

Ներքևում բերված երկրաչափական պատկերներից գունավորիր միայն այն պատկերները, որոնք առկա են պատկերների խառնաշփոթի մեջ:

Ներքևում բերված թվերից գունավորիր միայն նրանք, որոնք առկա են թվերի խառնաշփոթի մեջ:

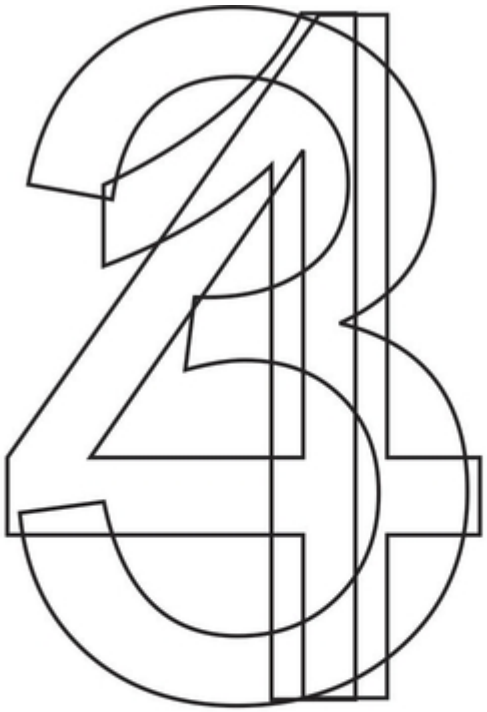

1 2 3 4 5

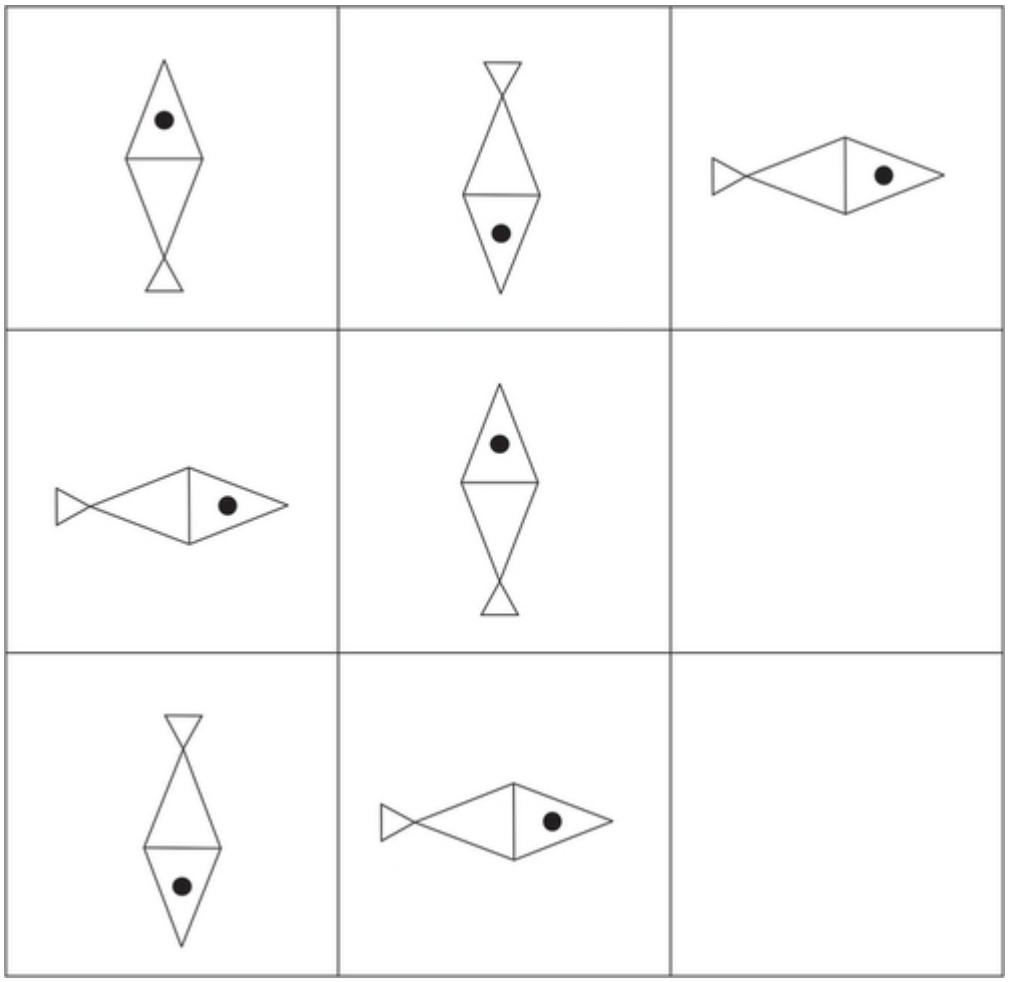

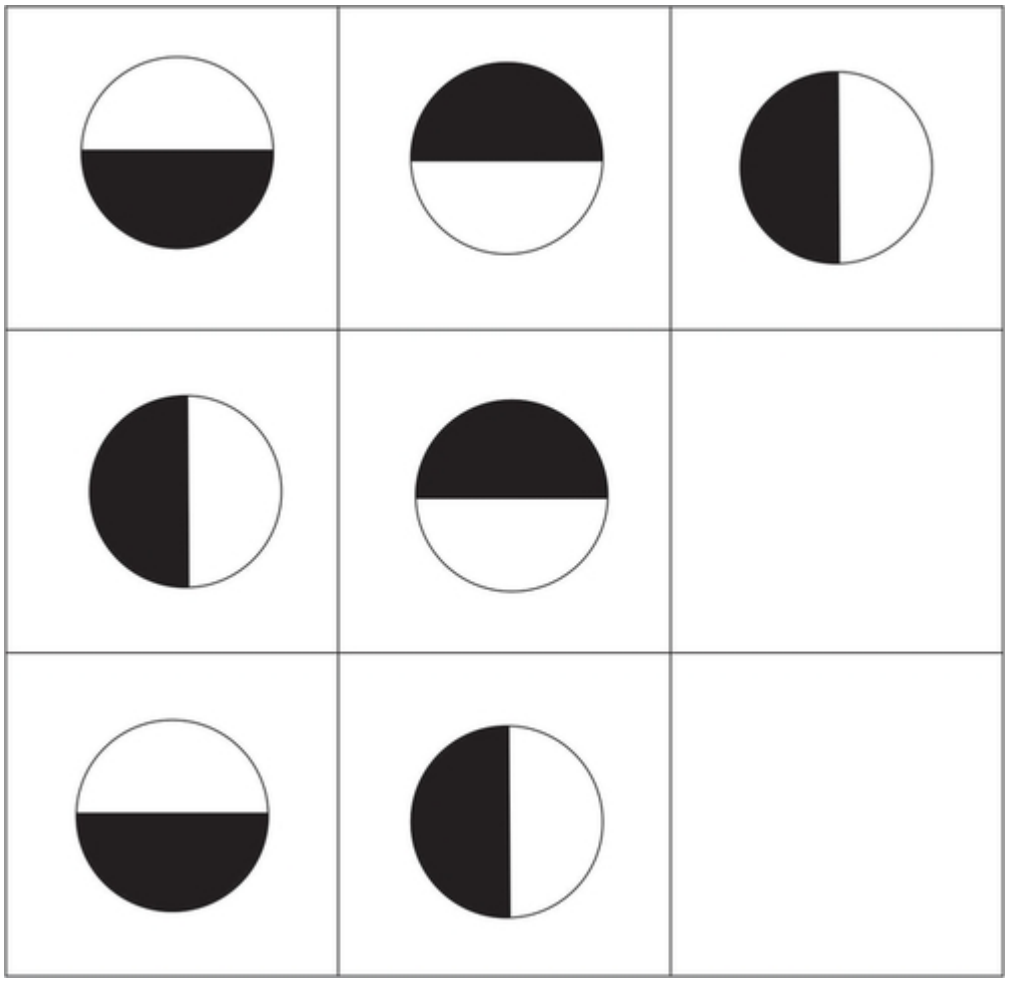

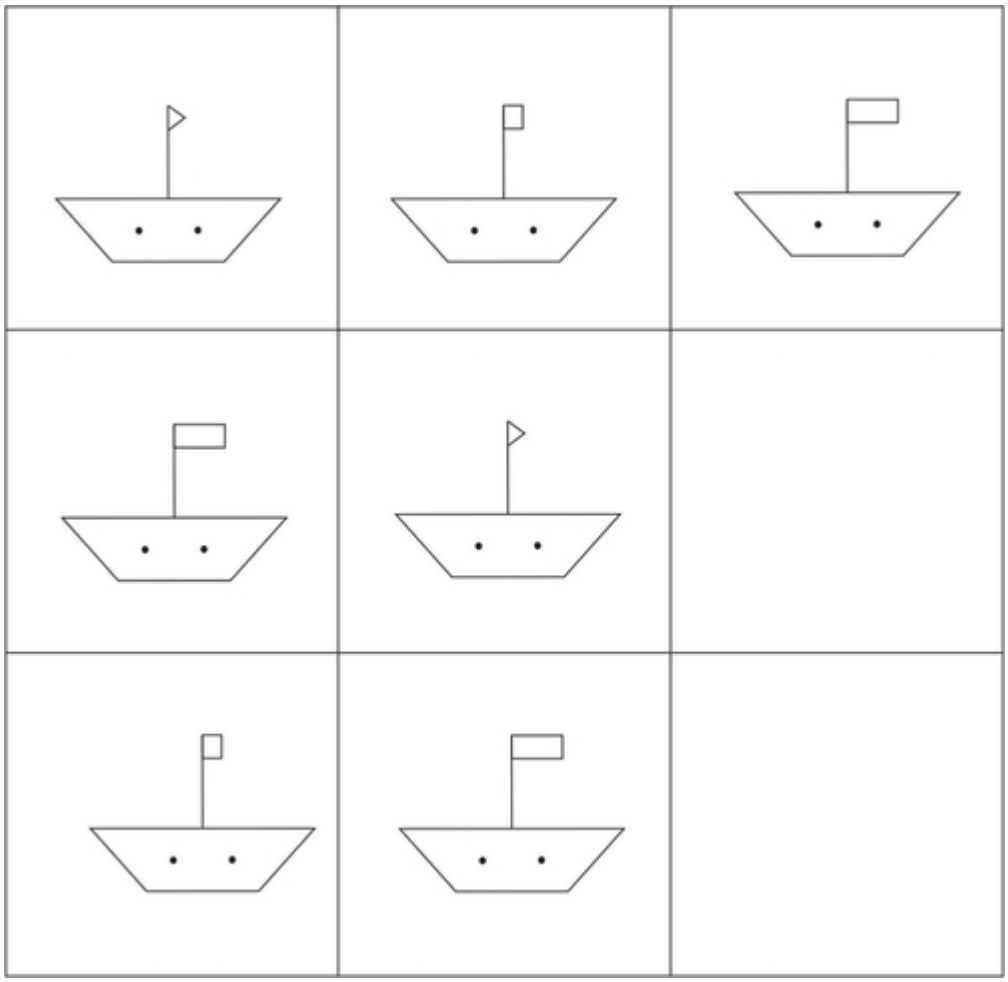

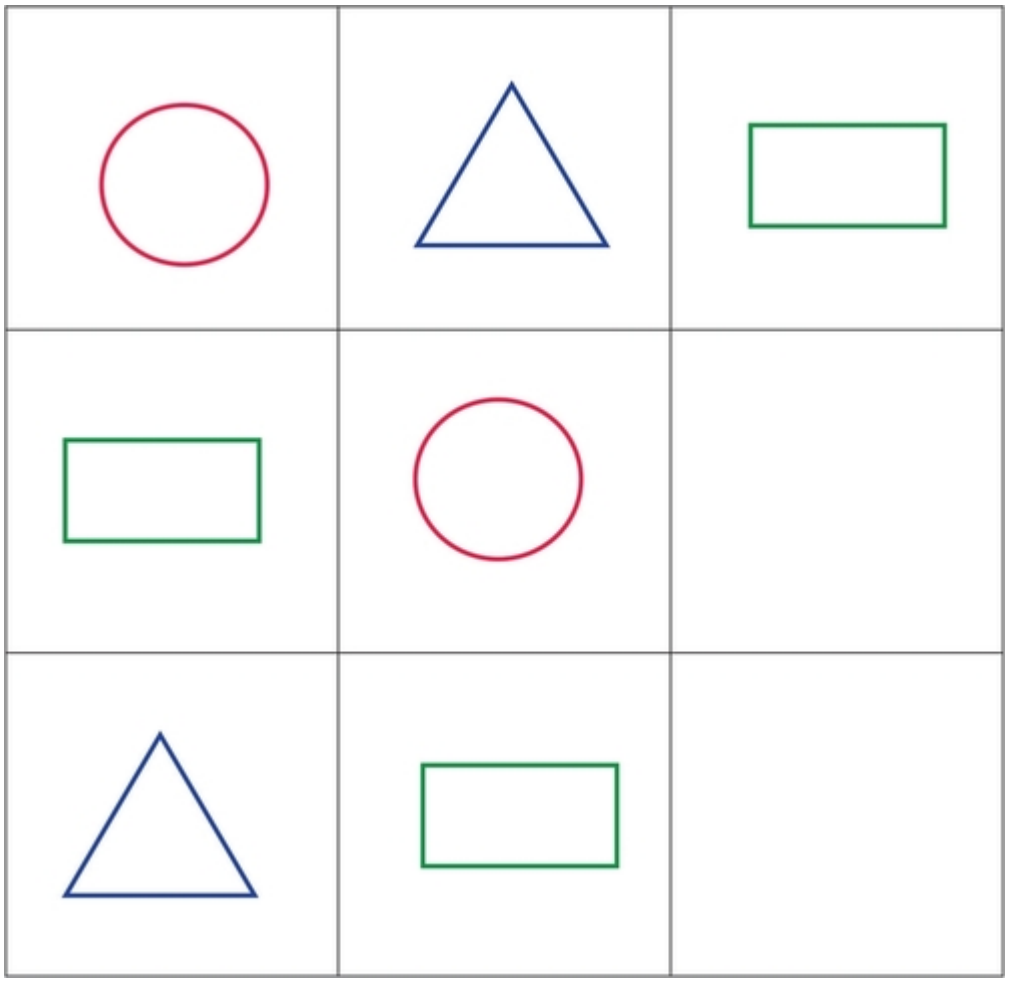

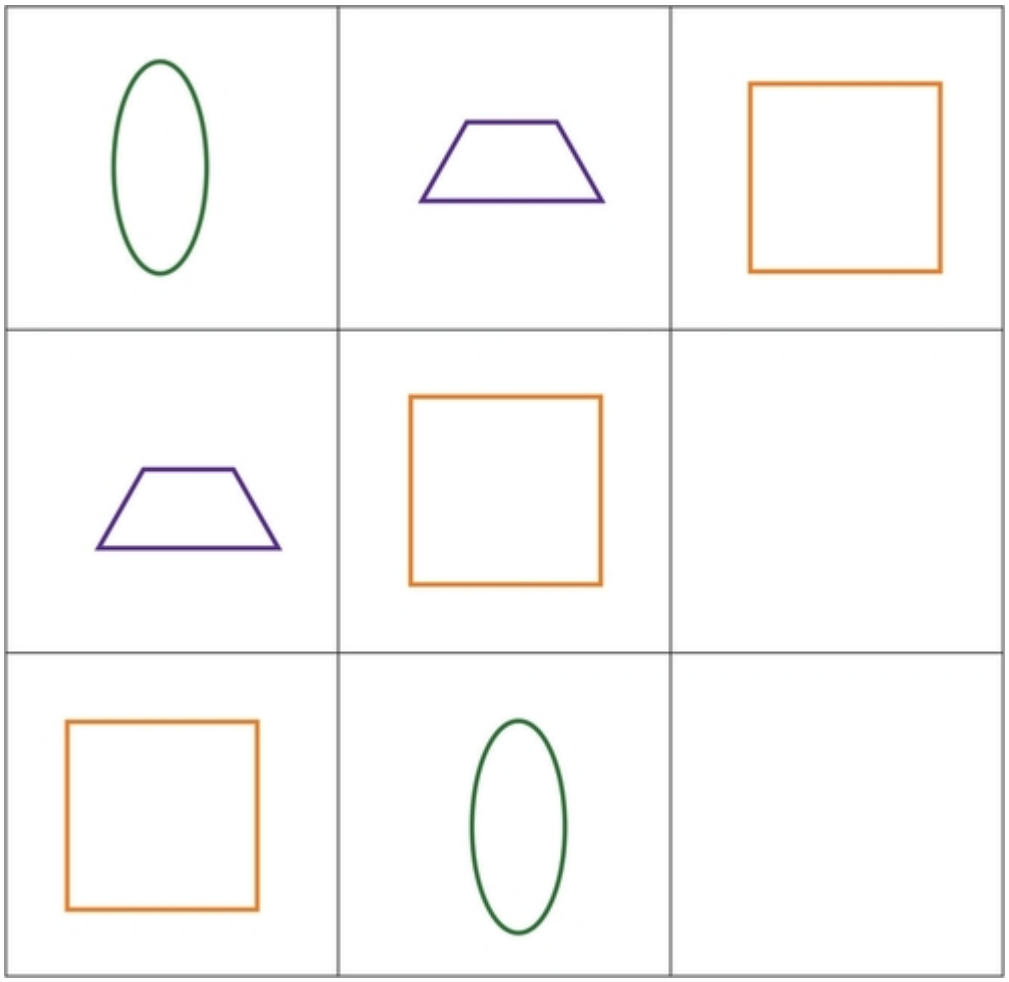

Լրացրու պակասող պատկերները.